Gm	Dreiecksarten	

Konstruiere in die entsprechenden Felder das verlangte Dreieck! Beschrifte richtig!

	spitzwinklig	stumpfwinklig	rechtwinklig
gleichschenklig			
gleichseitig	60 ° konstruieren!		
ungleichseitig			

© B.S.